Les groupements par 10 : Niveau 2

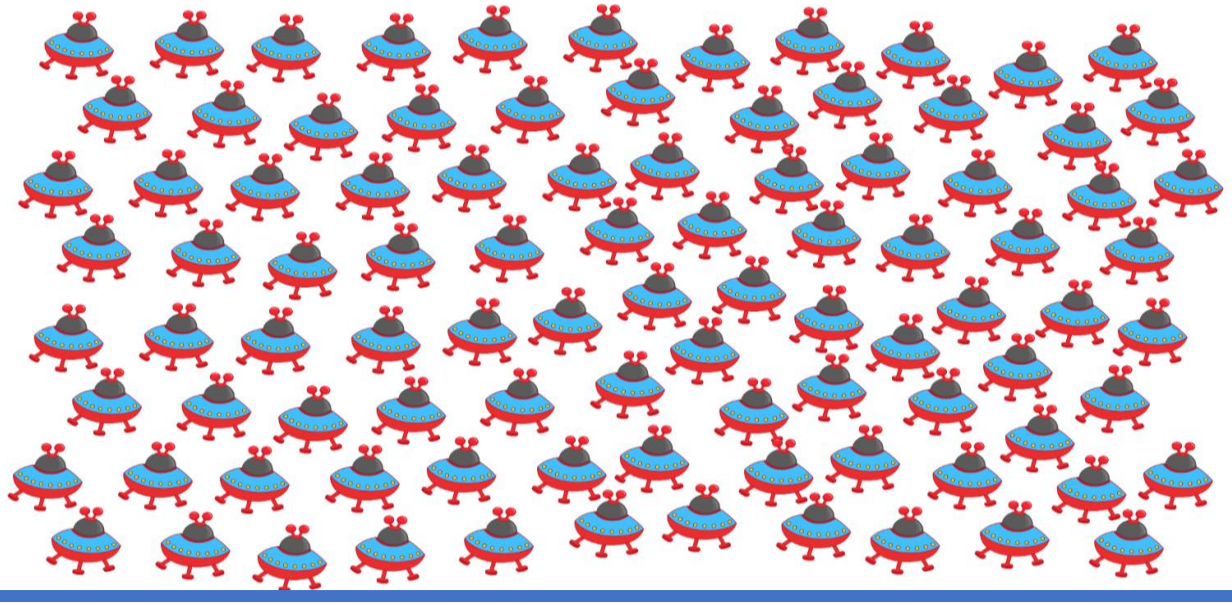

Fais des paquets de dix et compte combien il y a de vaisseaux :

Nombre de groupe de 10 de vaisseaux	Nombre de vaisseaux seuls

En tout, il y a ____ vaisseaux.

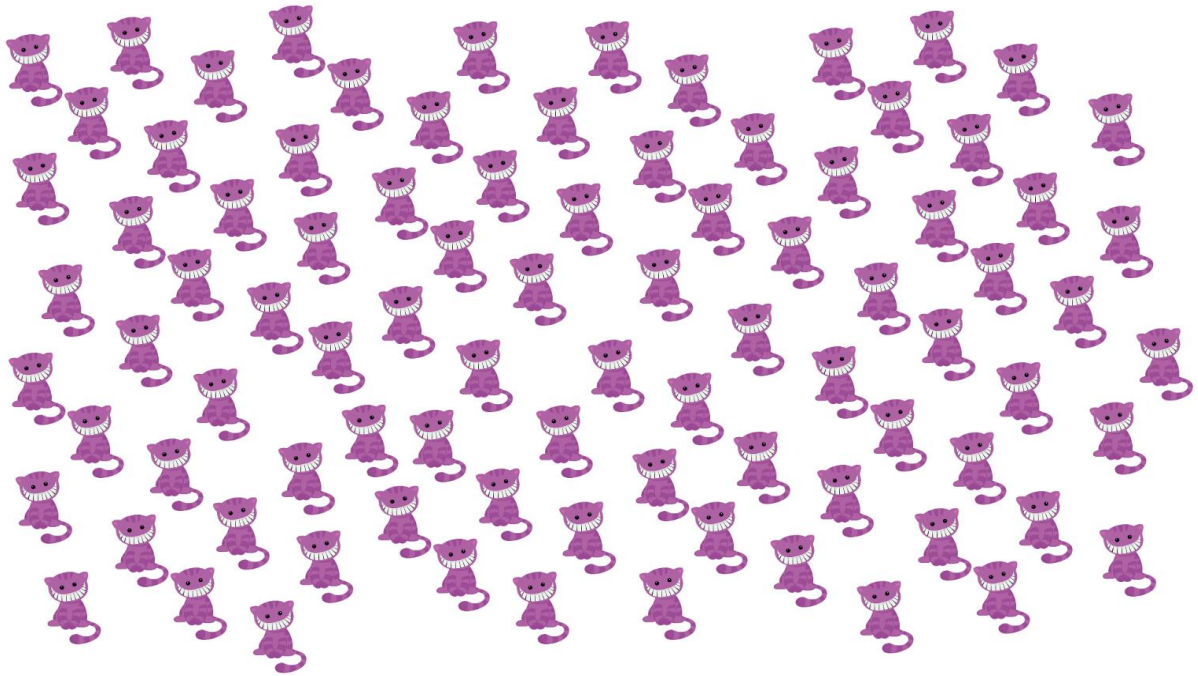

Fais des paquets de dix et compte combien il y a de chats :

Nombre de groupe de 10 de chats	Nombre de chats seuls

En tout, il y a ____ chats.

Les groupements par 10 : Niveau 2

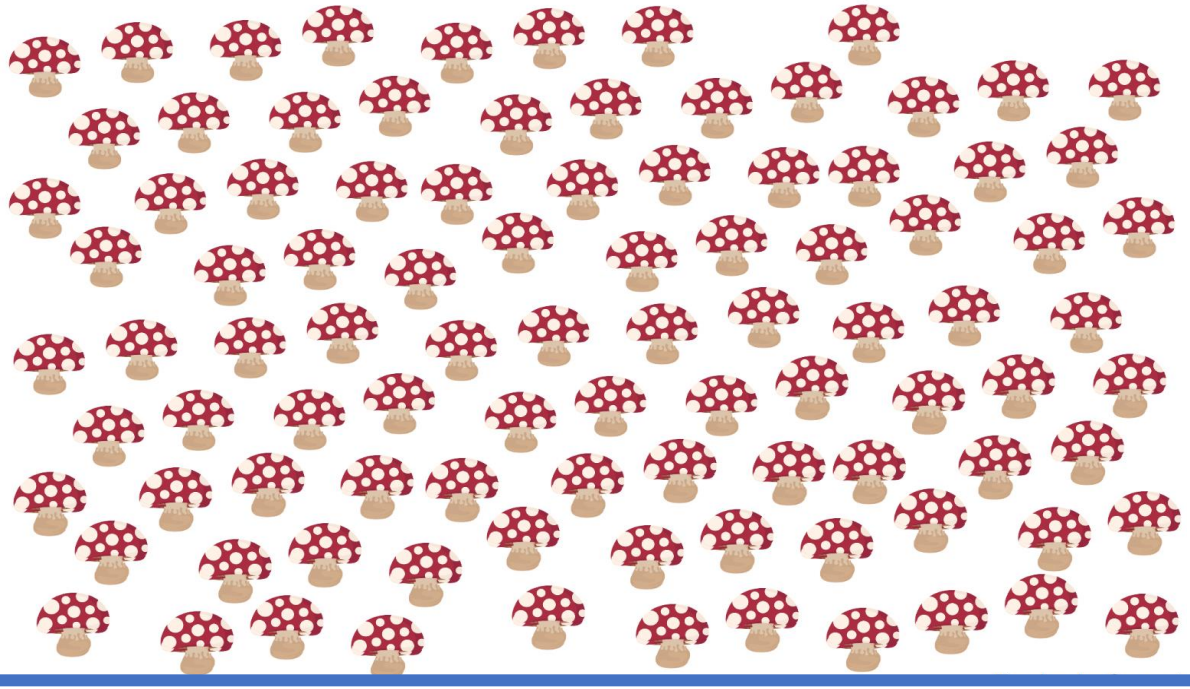

Fais des paquets de dix et compte combien il y a de champignons :

Nombre de groupe de 10 de champignons	Nombre de champignons seuls

En tout, il y a ____ champignons.

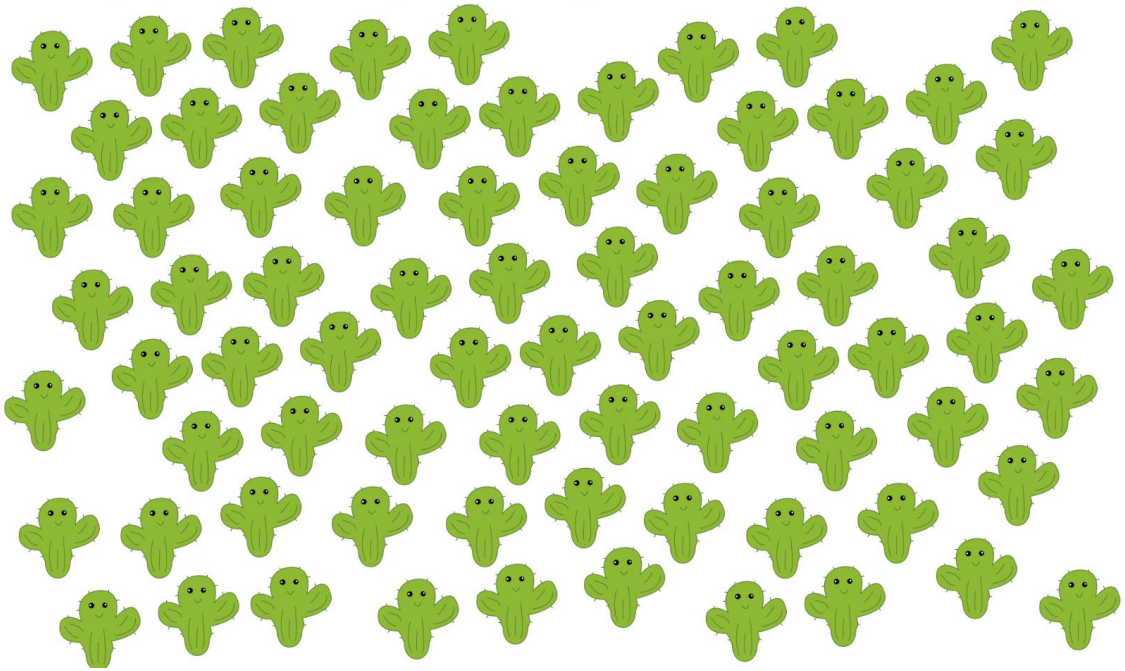

Fais des paquets de dix et compte combien il y a de cactus :

Nombre de groupe de 10 de cactus	Nombre de cactus seuls

En tout, il y a ____ cactus.