Série VERTE – GRANDEURS ET MESURES

Parcours

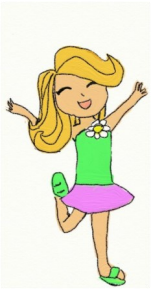

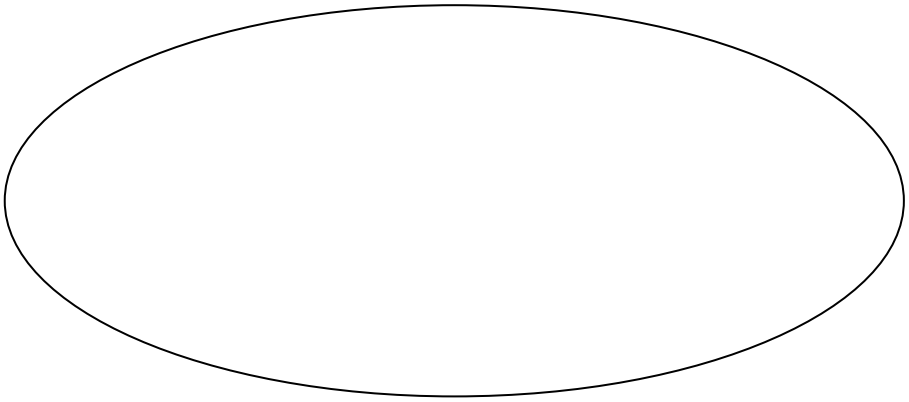

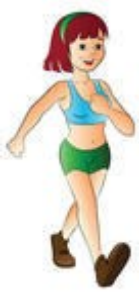

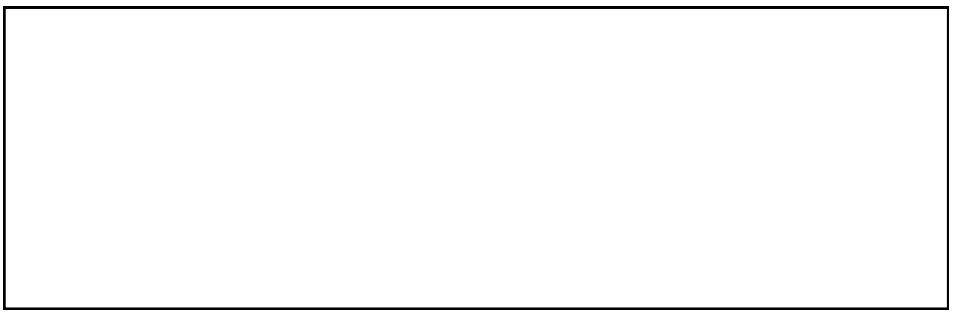

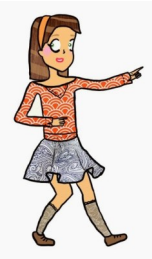

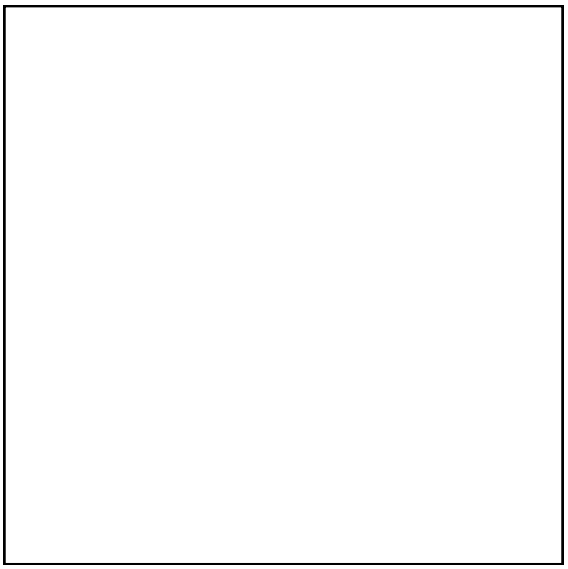

Mathilda court sur le stade de forme ovale
Sarah court sur le stade de forme carrée
Fatia court sur le stade de forme rectangulaire
Lequel est le plus long parcours ? Expliquez.

Remarque : mettre à disposition des élèves du matériel proposé dans la mallette aux trésors sur le blog Rallye Maths : ficelle, bandes de papier…)