Solution Série Rouge - Espace et Géométrie

Le labyrinthe

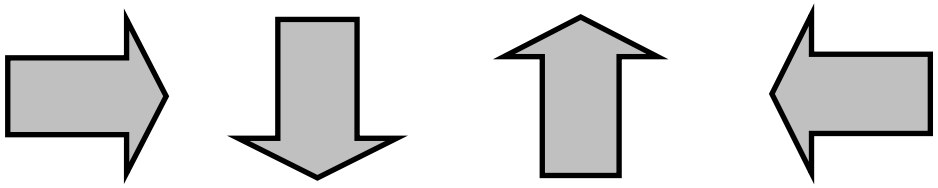

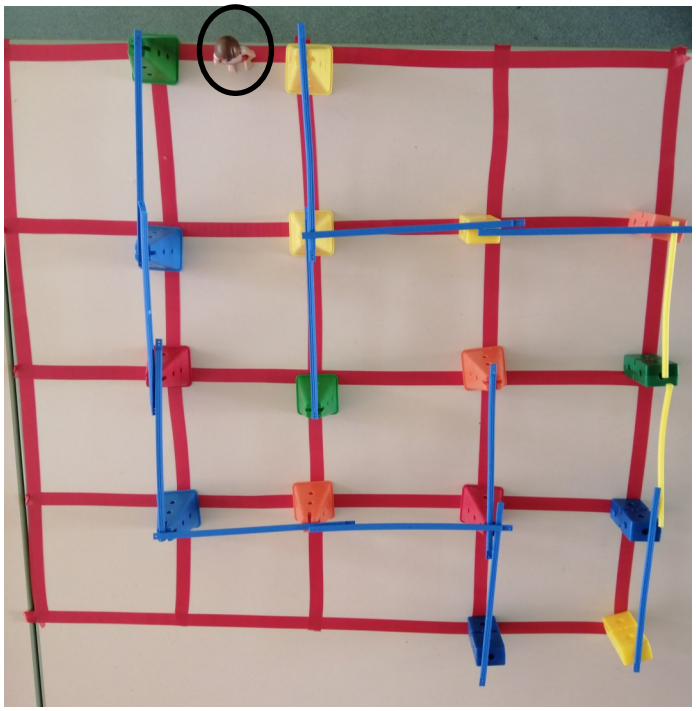

A l'aide des flèches , indique le chemin que le personnage entouré ci-dessous doit emprunter pour sortir du labyrinthe. Attention, tu n'as le droit de n'utiliser qu'une flèche par case (voir page suivante).

Matériel : représenter le quadrillage sur une table (avec du scotch couleur ou un feutre effaçable). Utiliser du matériel Asco ou autre pour baliser le chemin.

Rallye maths 95 IREM épreuves maternelle 2019-2020

Solution Série Rouge - Espace et Géométrie

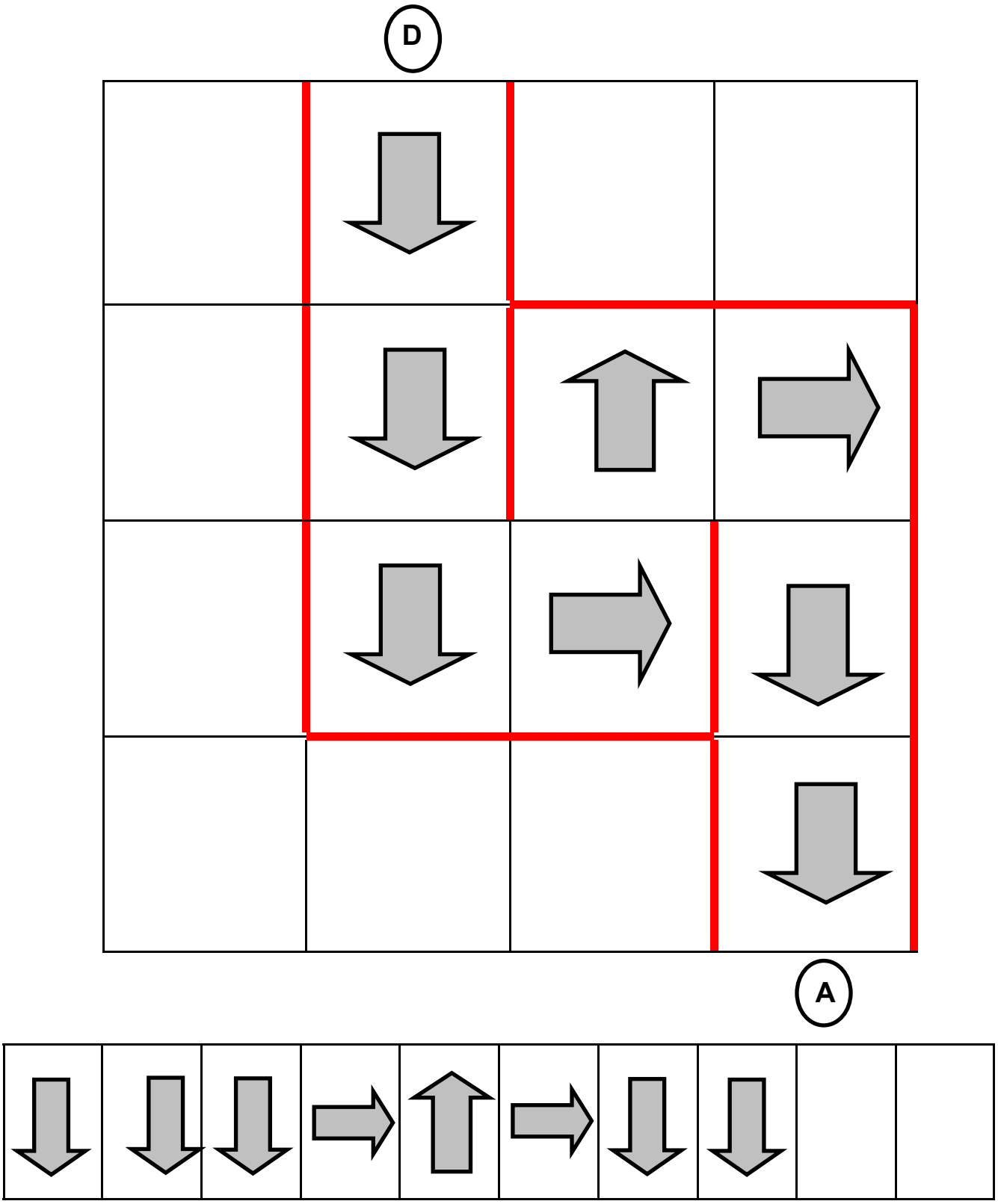