Série VERTE – NOMBRES ET QUANTITÉS

LES POMMES

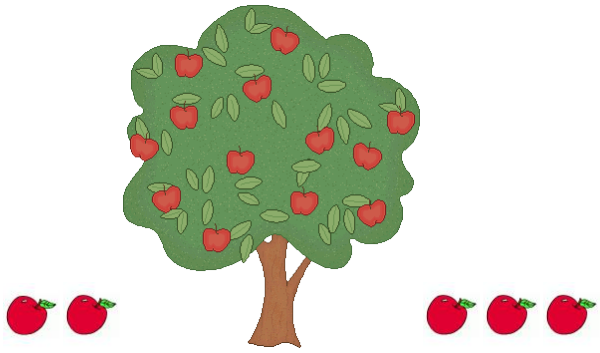

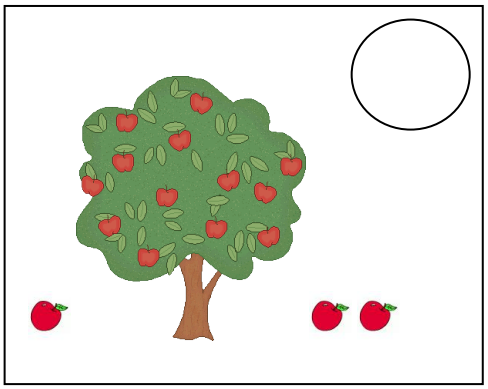

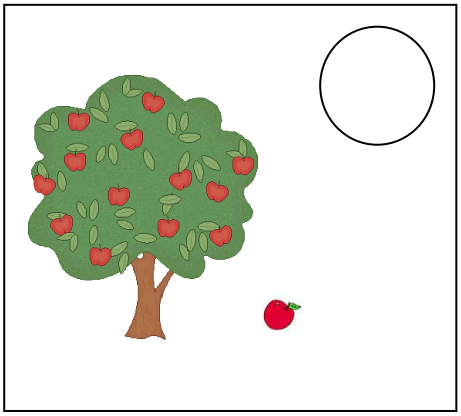

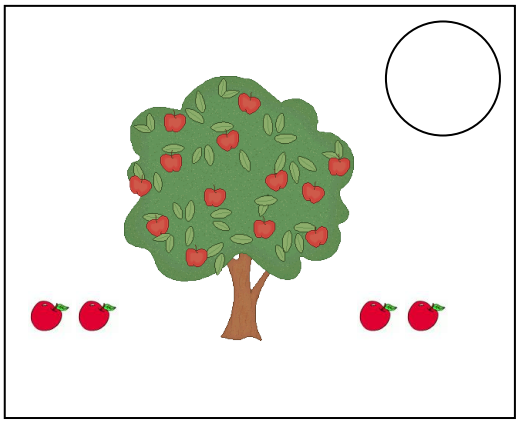

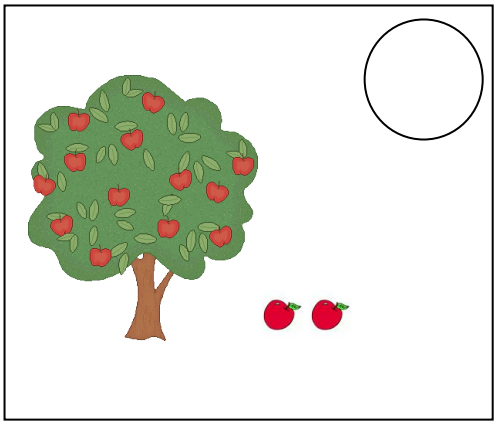

« Voici des pommes au pied d'un pommier.

Combien de pommes ont disparu au pied de chacun des pommiers suivants ? »

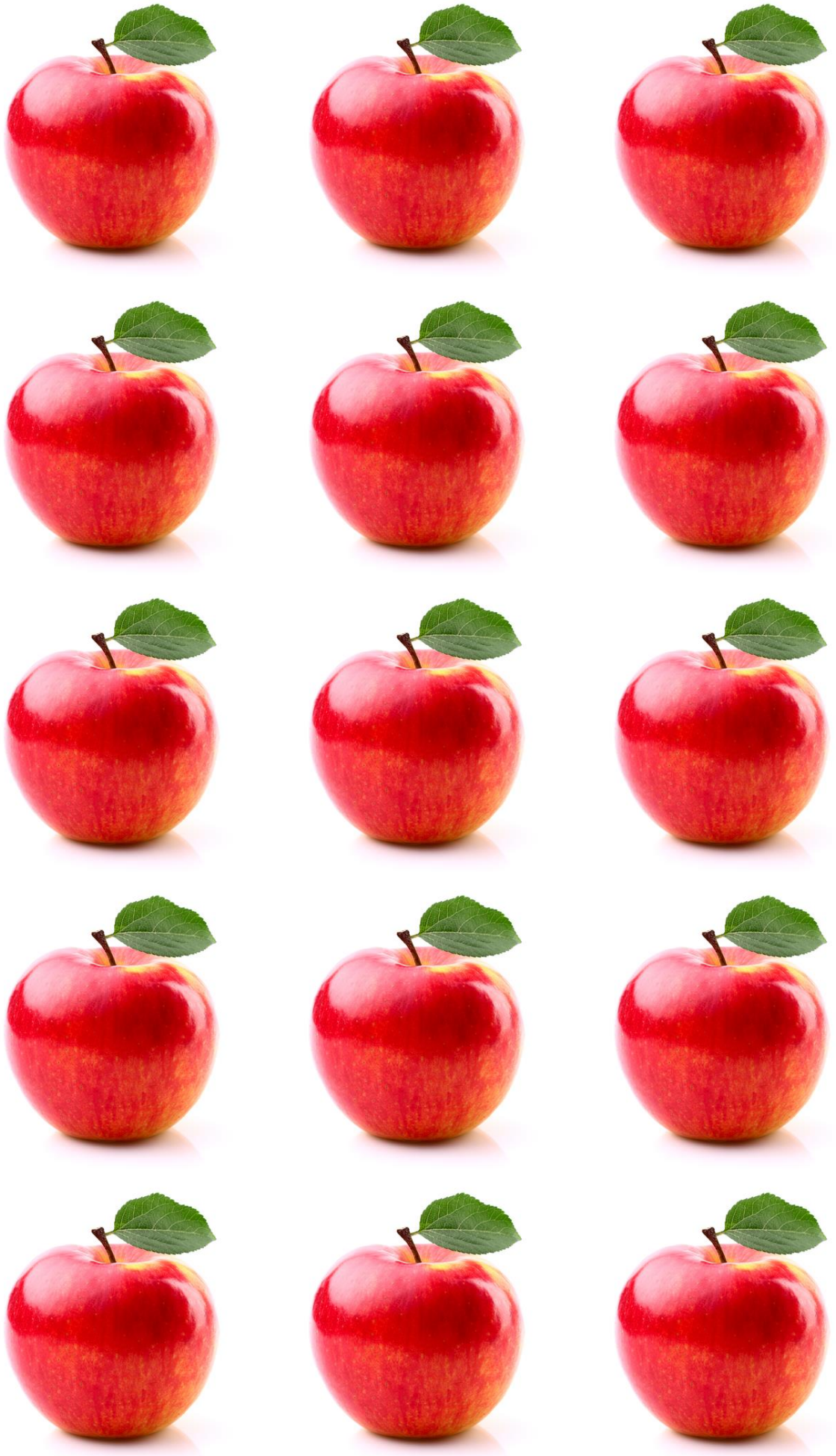

<u>Matériel et remarques :</u> On peut mettre à disposition des vraies pommes, des images de pommes prédécoupées (voir planche page suivante) ou tout autre matériel pouvant représenter les quantités.