Dessine les pièces pour acheter ces objets :

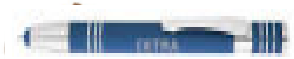 2 euros et 14 centimes	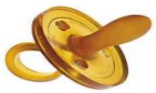 4 euros et 80 centimes	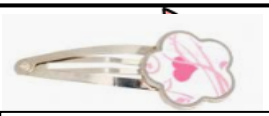 1 euros et 96 centimes

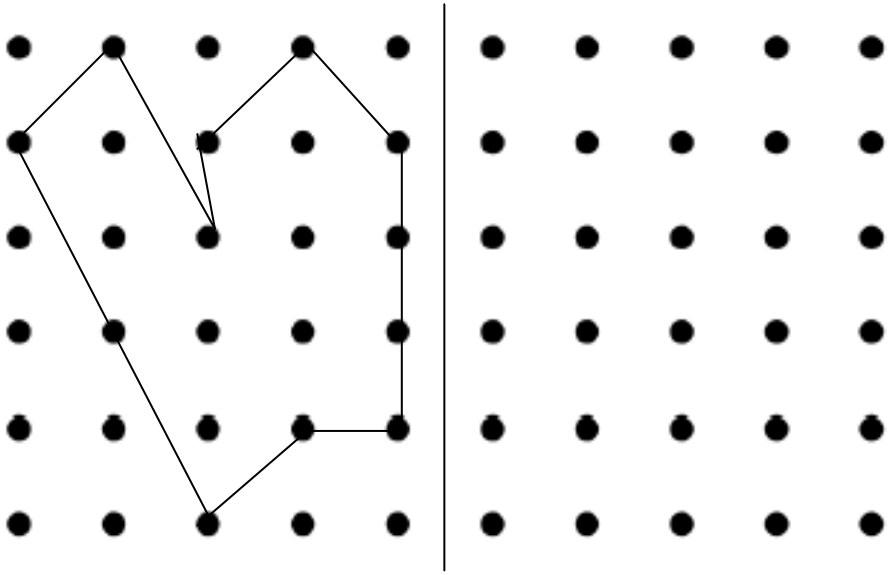

Reproduit la symétrie de cette figure :

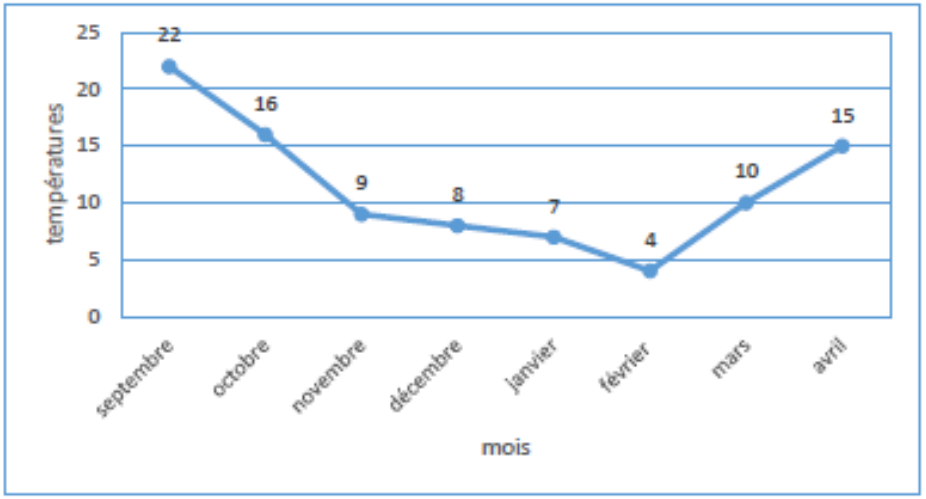

Les températures.

Dans la classe, les élèves ont noté la température la plus chaude observée le matin à la récréation pour chaque mois.

Ils ont écrit la température sur un graphique :

Réponds aux questions :

- Quelle température faisait-il en avril ? ☐

- Combien de degrés ont été perdus entre octobre et novembre ?

☐

Complète le tableau :

	En chiffre	D et U	En lettre
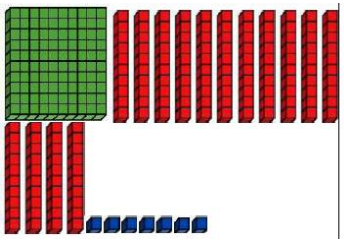	.....	.....D et .....U	....

Complète :

Fiche (1)

… x … = …	… x … = …	… x … = …
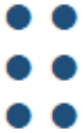	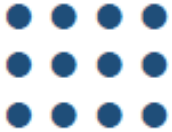	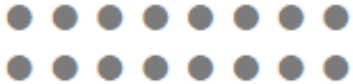

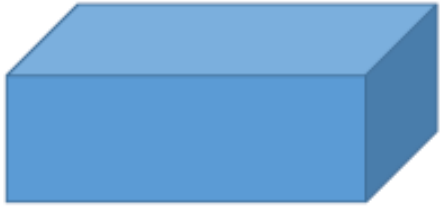

Complète les caractéristiques du solide ci-dessous :

Nombres de faces : _____

Nombre de sommets :_____

Nombre d'arêtes:_____