Date:_____

Se déplacer sur les nœuds d'un quadrillage

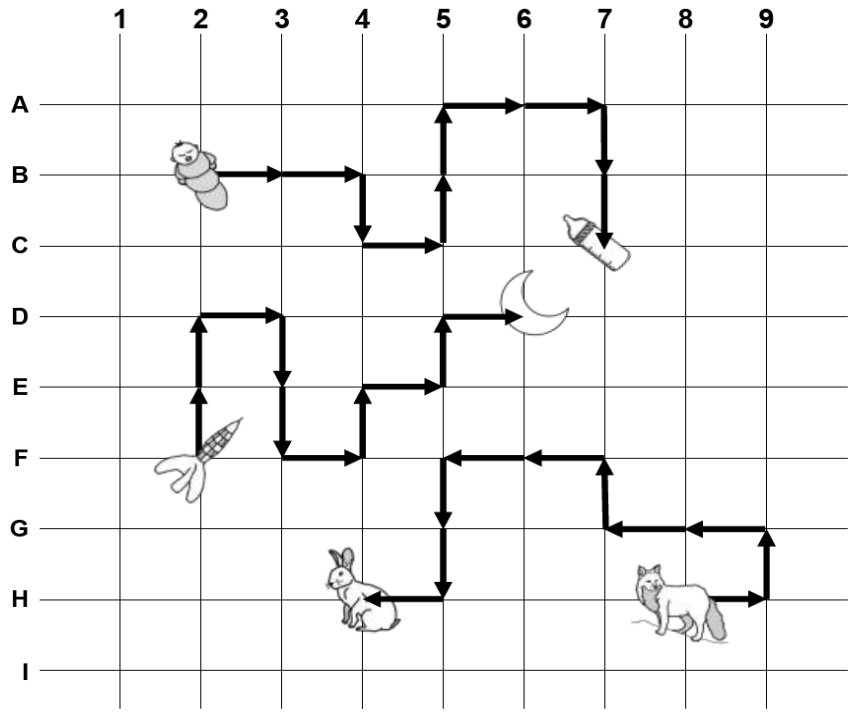

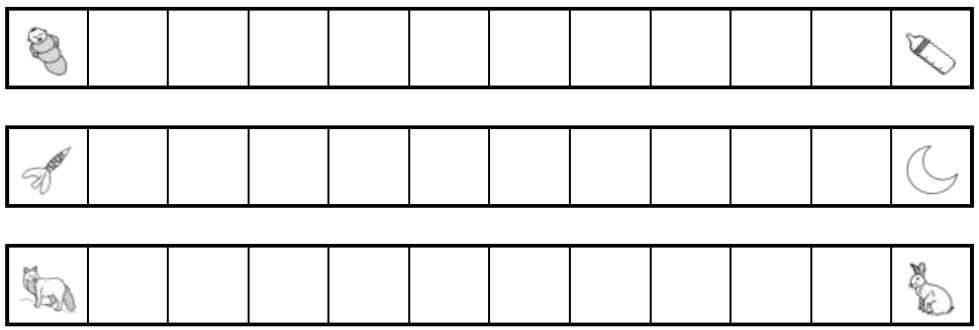

Ecris les messages pour coder chaque déplacement.

Reproduction interdite hors du cadre de la classe

© Les coccinelles

Date:_____

Se déplacer sur les nœuds d'un quadrillage

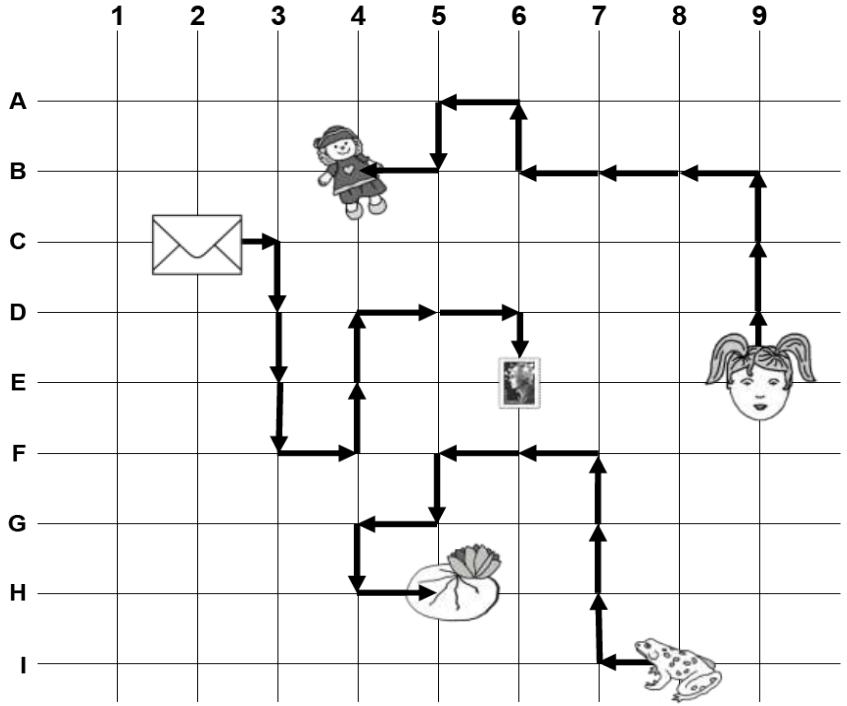

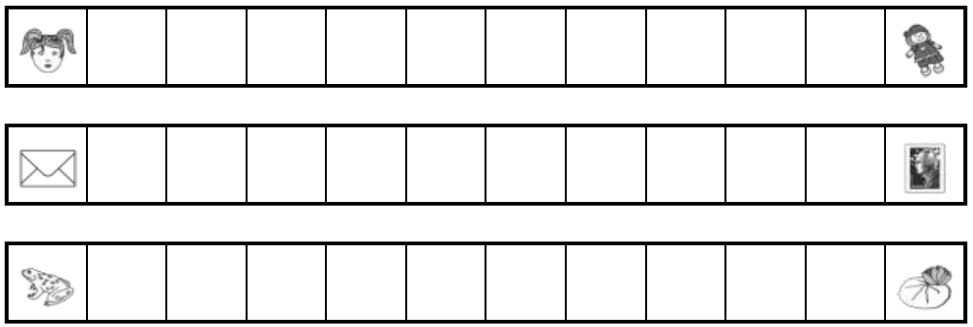

Ecris les messages pour coder chaque déplacement.

Reproduction interdite hors du cadre de la classe

© Les coccinelles