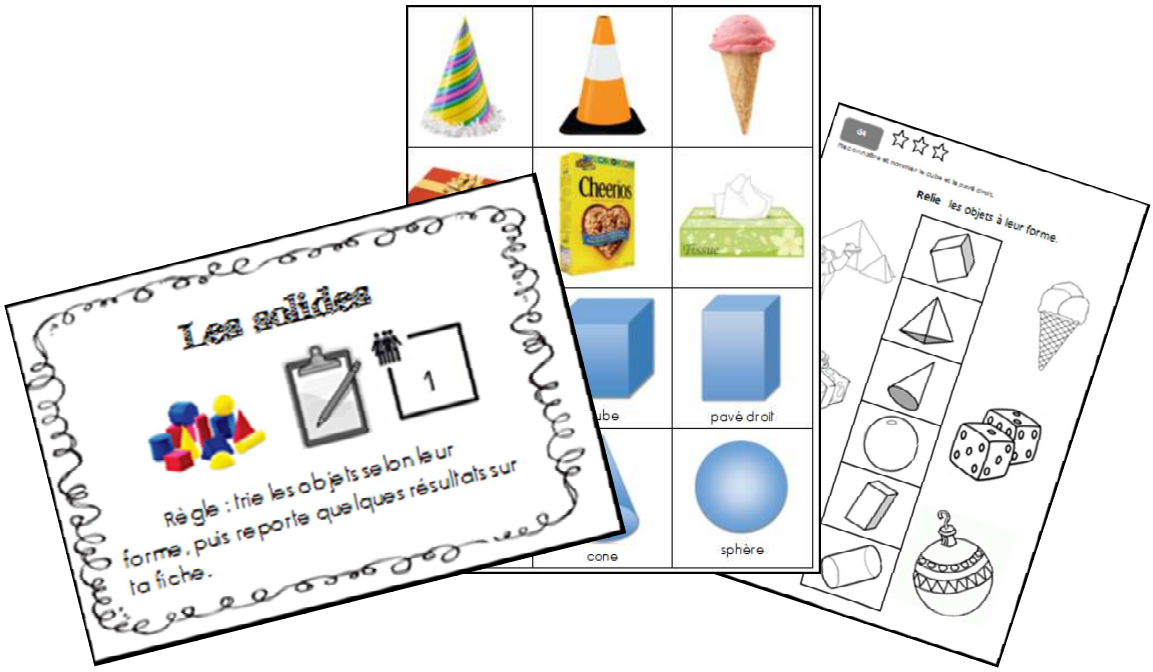
Les solides
1
Règle : trie les objets selon leur forme, puis reporte quelques résultats sur ta fiche.
Cheerios
Tissue
pavé droit
cone
sphère
Relie les objets à leur forme.

Les solides

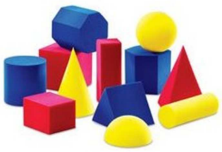

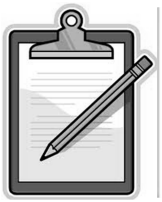

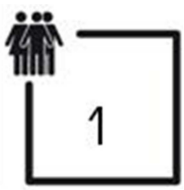

Règle : trie les objets selon leur forme, puis reporte quelques résultats sur ta fiche.

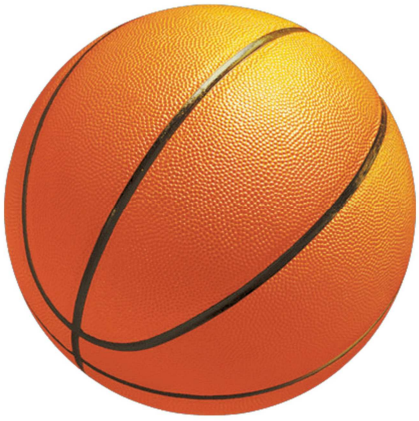

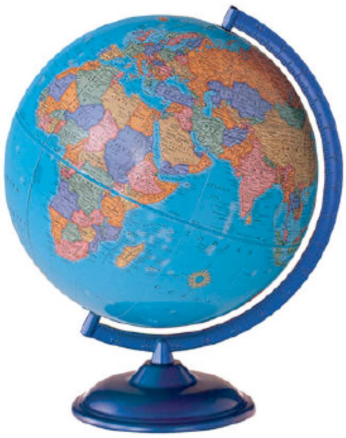

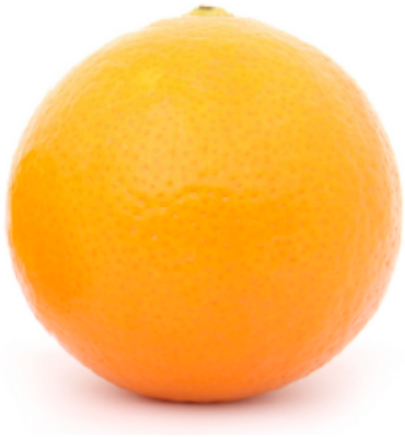

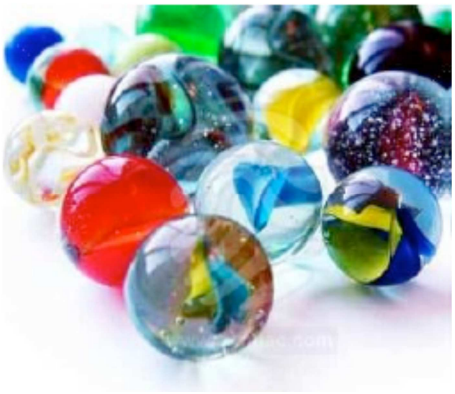

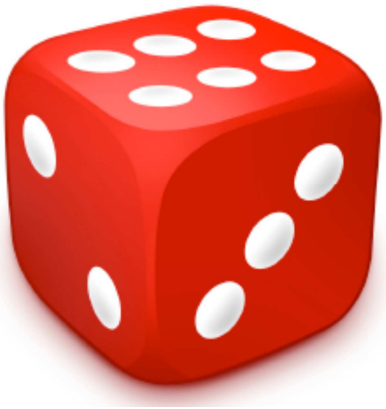

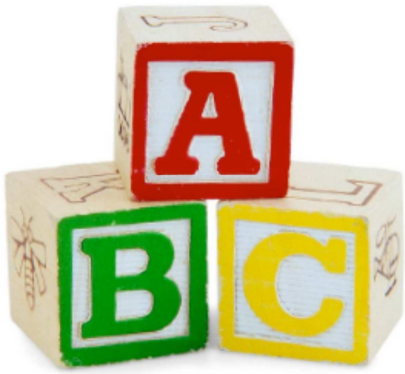
A
B
C

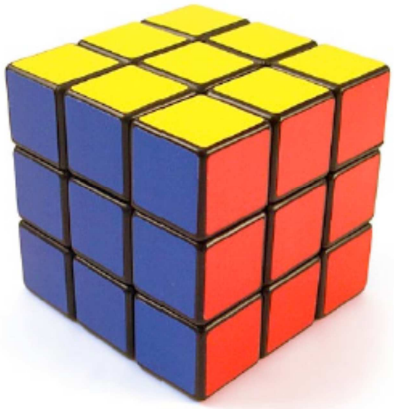

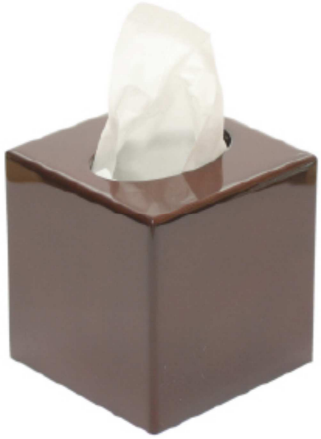

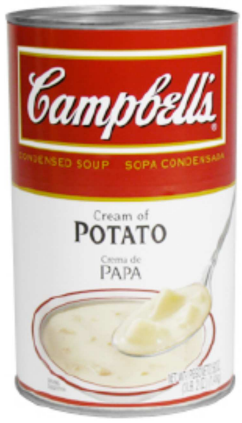
Campbell's
CONDENSED SOUP
SOPA CONDENSADA
Cream of
POTATO
Crema de
PAPA

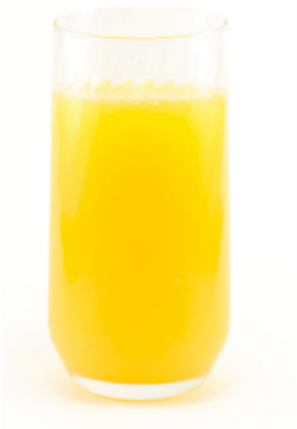

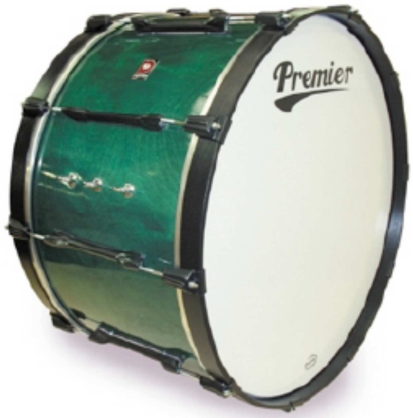
Premier

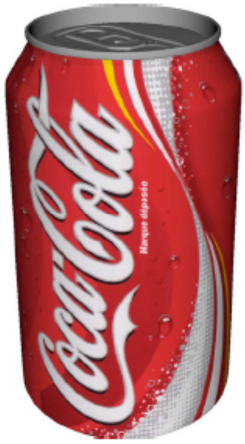
Coca-Cola

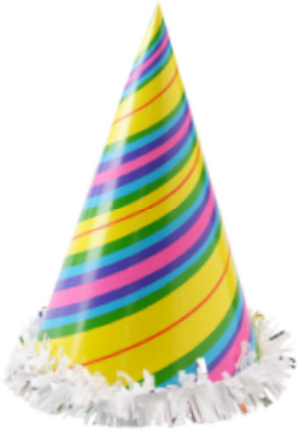

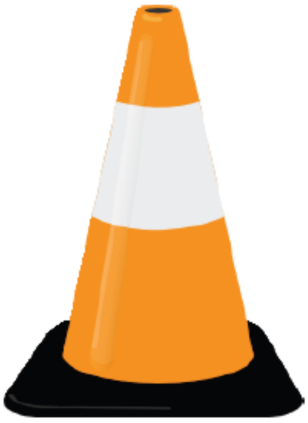

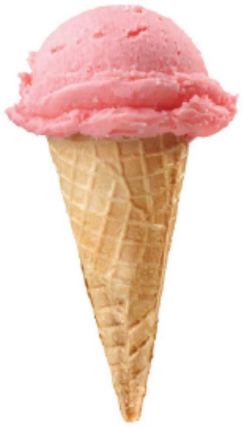

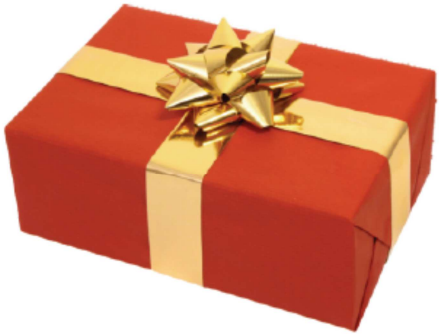

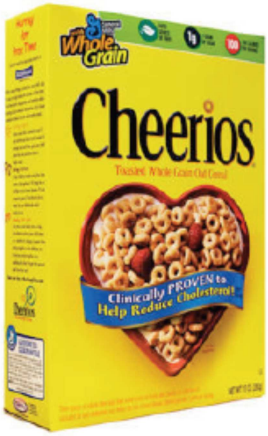

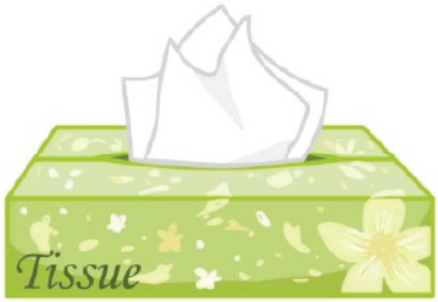

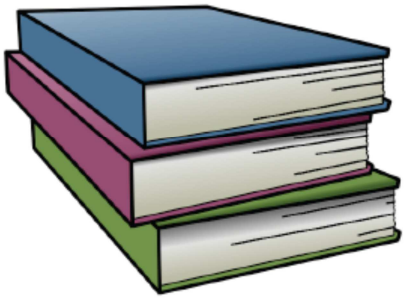

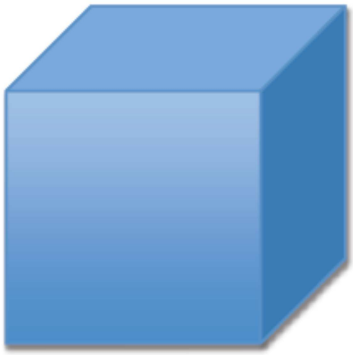

cube

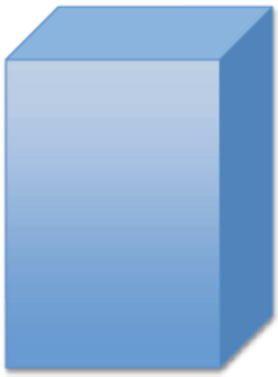

pavé droit

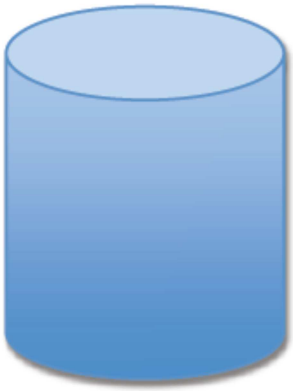

cylindre

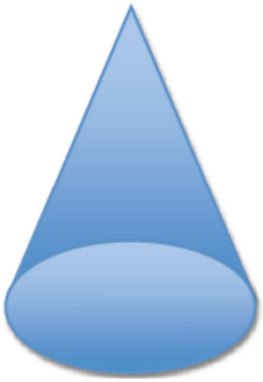

cone

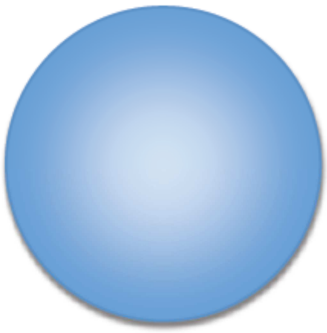

sphère

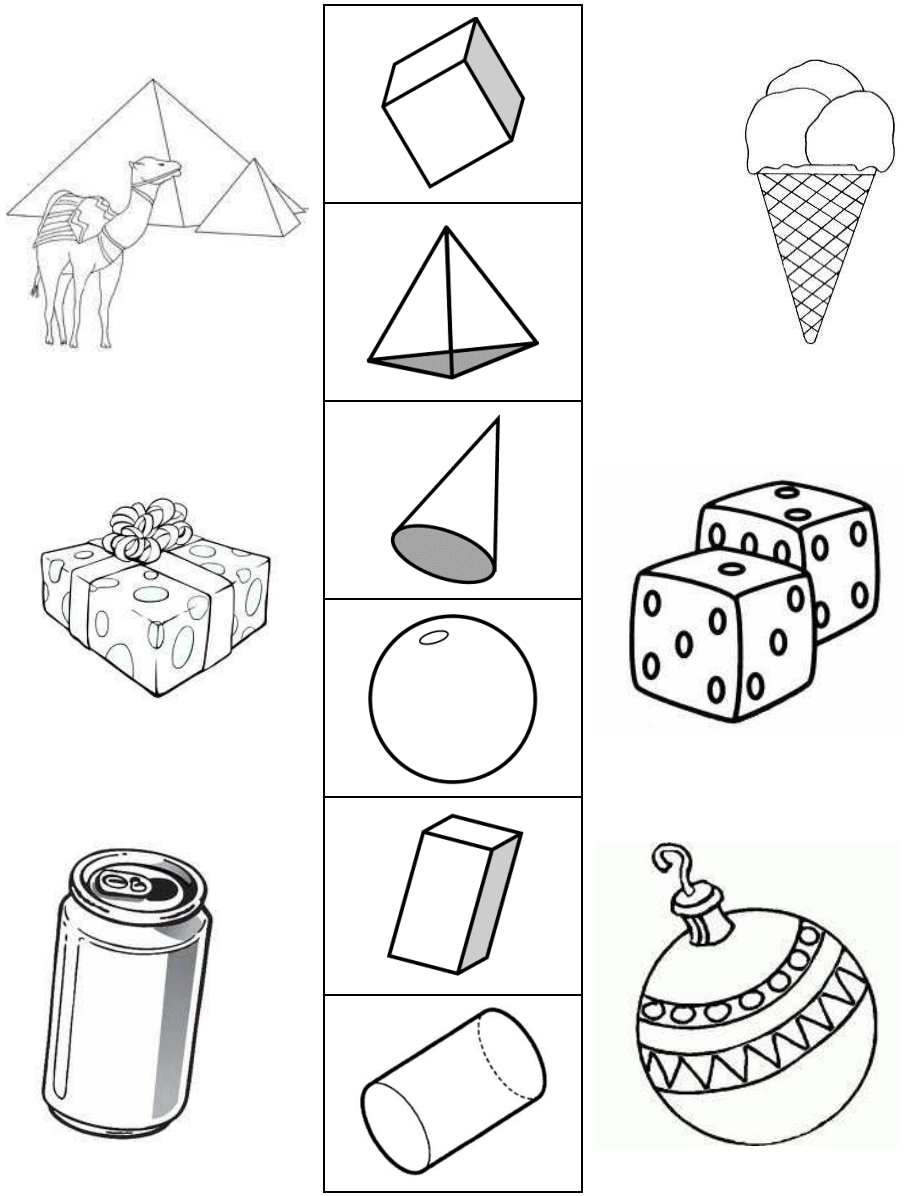

G4 ☆☆☆

Reconnaître et nommer le cube et le pavé droit.

Relie les objets à leur forme.

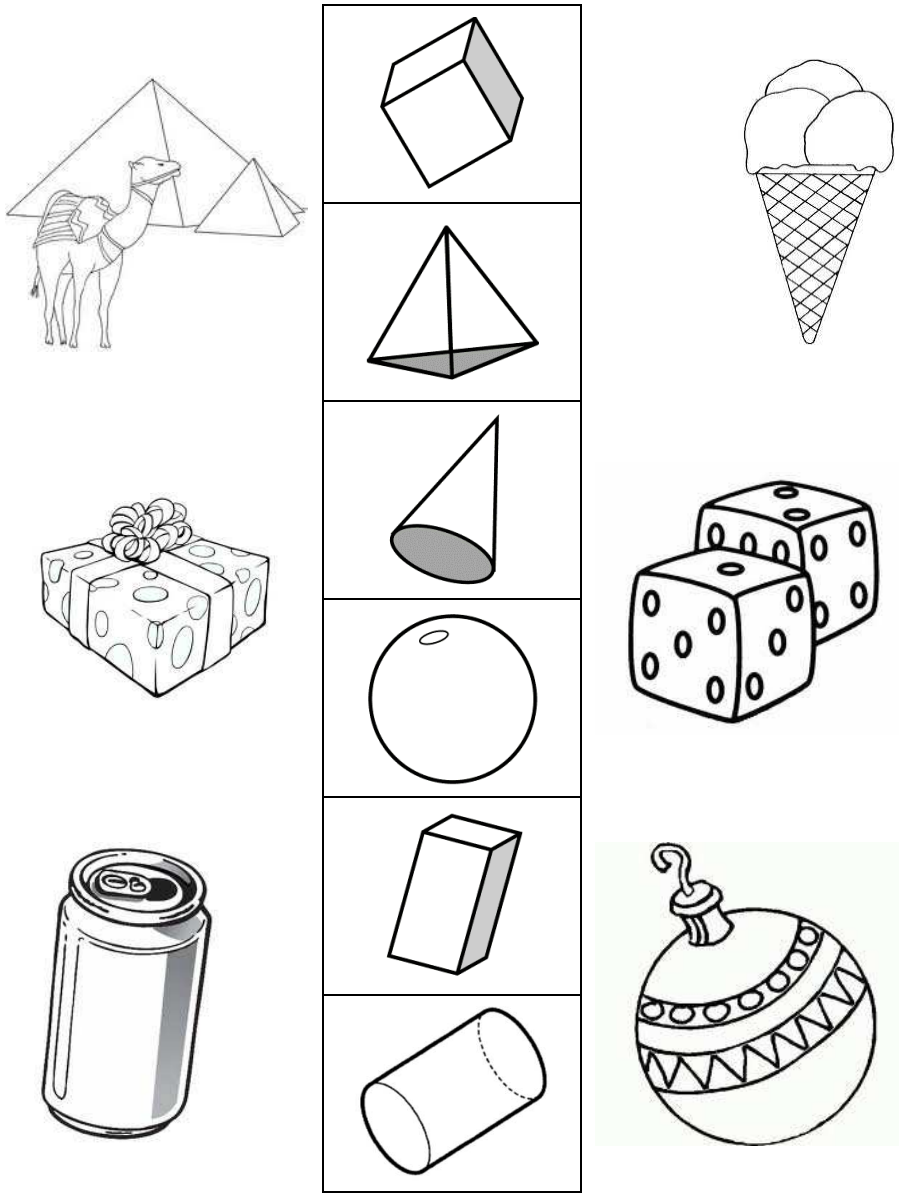

G4 ☆☆☆

Reconnaître et nommer le cube et le pavé droit.

Relie les objets à leur forme.