Prénom : ..... Date : .....

Exercices : le carré et le rectangle

1

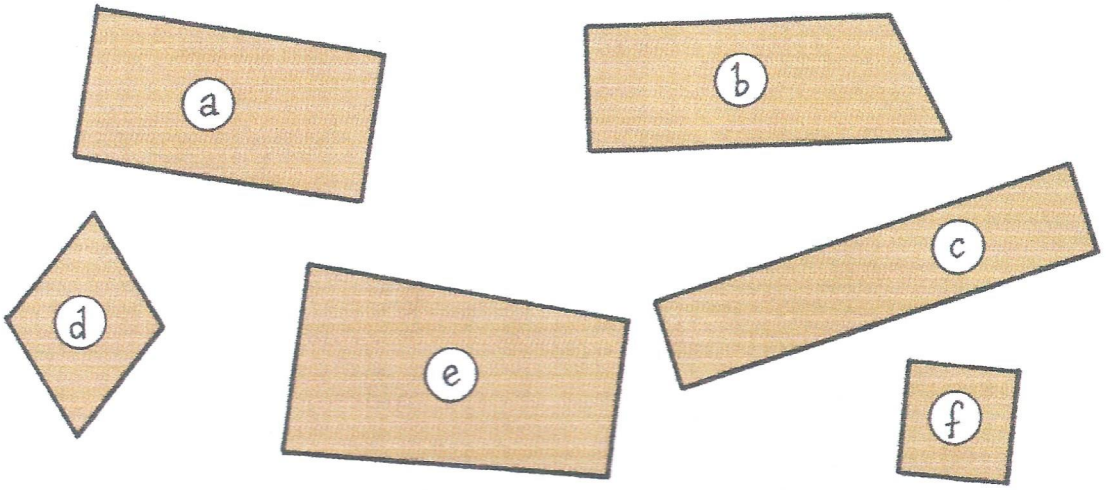

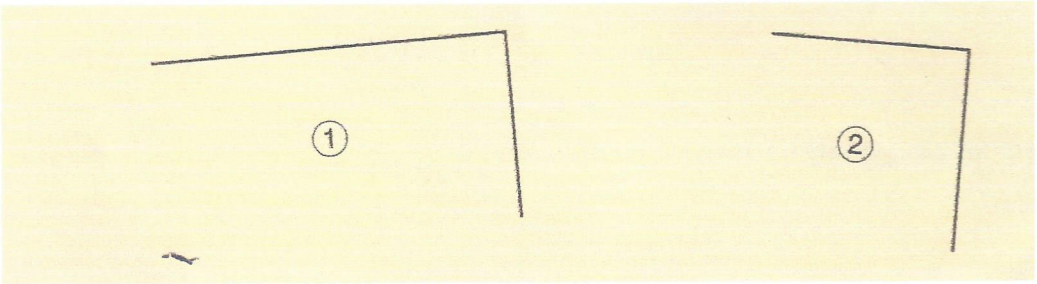

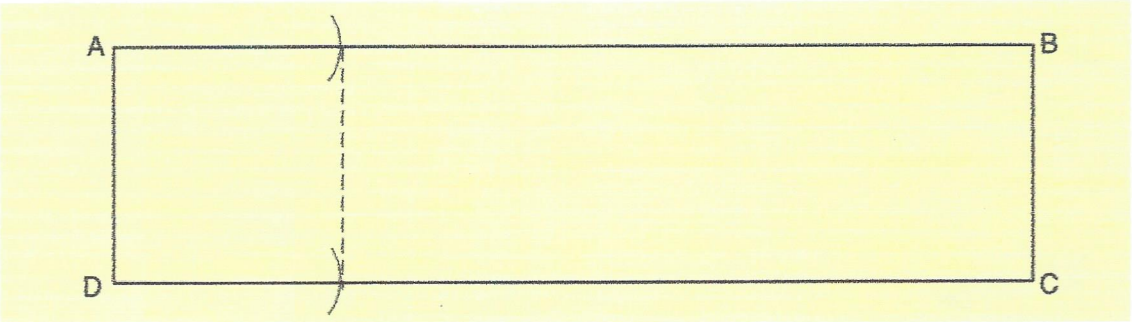

Trouve les trois rectangles.

.....

- Termine la construction du rectangle ① et du carré ②.

(Utilise l'équerre et la règle graduée).

On a reporté sur [AB] et [DC], à l'aide du compas, la largeur AD.

- Reporte cette largeur autant de fois que possible.
- Joins les points obtenus comme l'indiquent les pointillés.

Tu obtiens ainsi ..... figures qui sont des .....