Devoirs (1)

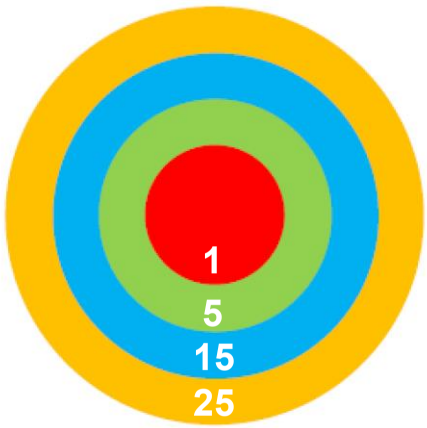

Trouve deux façons de faire 75.

Devoirs (2)

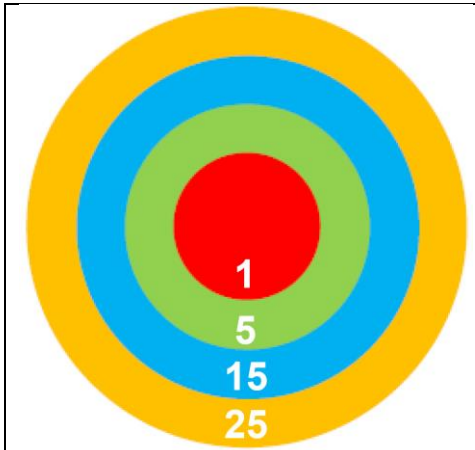

Trouve deux façons différentes de faire 100.

Devoirs (3)

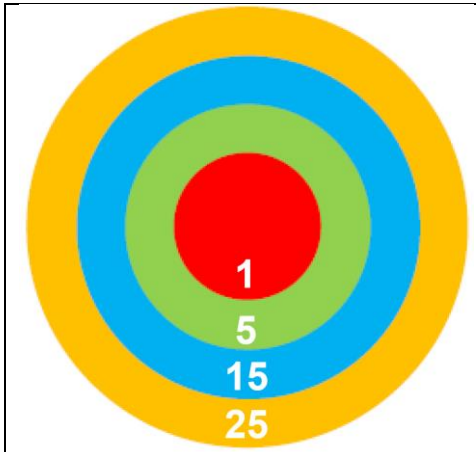

Trouve deux façons de faire 45 avec 3 marques à chaque fois.

Devoirs (4)

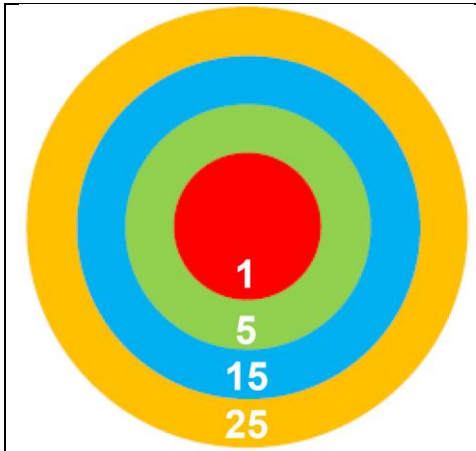

Trouve deux façons de faire 60 avec 4 marques à chaque fois.