JE M'ENTRAINE

Prénom .....

Date .....

IDENTIFIER DES TRIANGLES

1

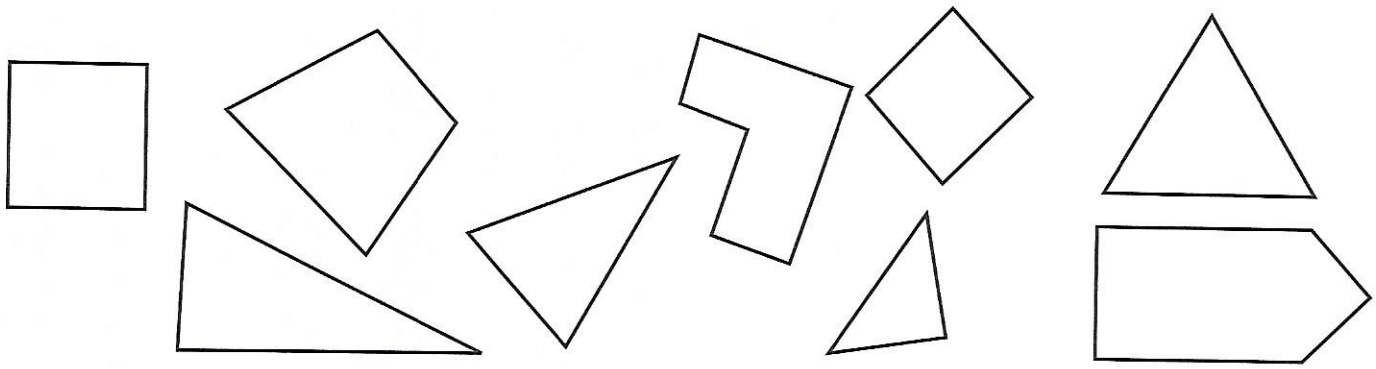

Colorie seulement les triangles. **Explique** comment tu les as identifiés.

Les triangles ont ..... côtés et ..... sommets.

2

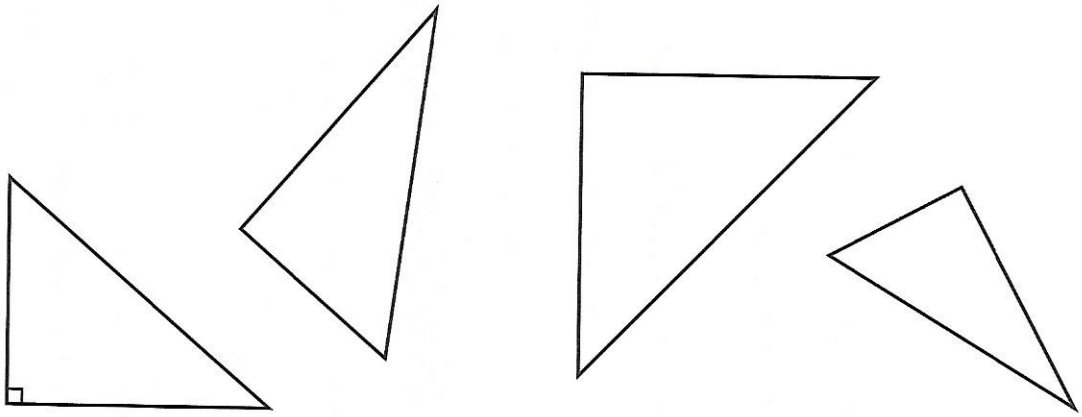

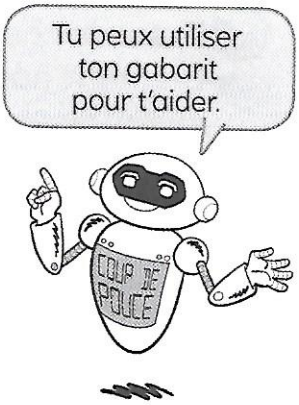

Marque les angles droits avec un carré comme dans l'exemple.

TRACER DES TRIANGLES

3

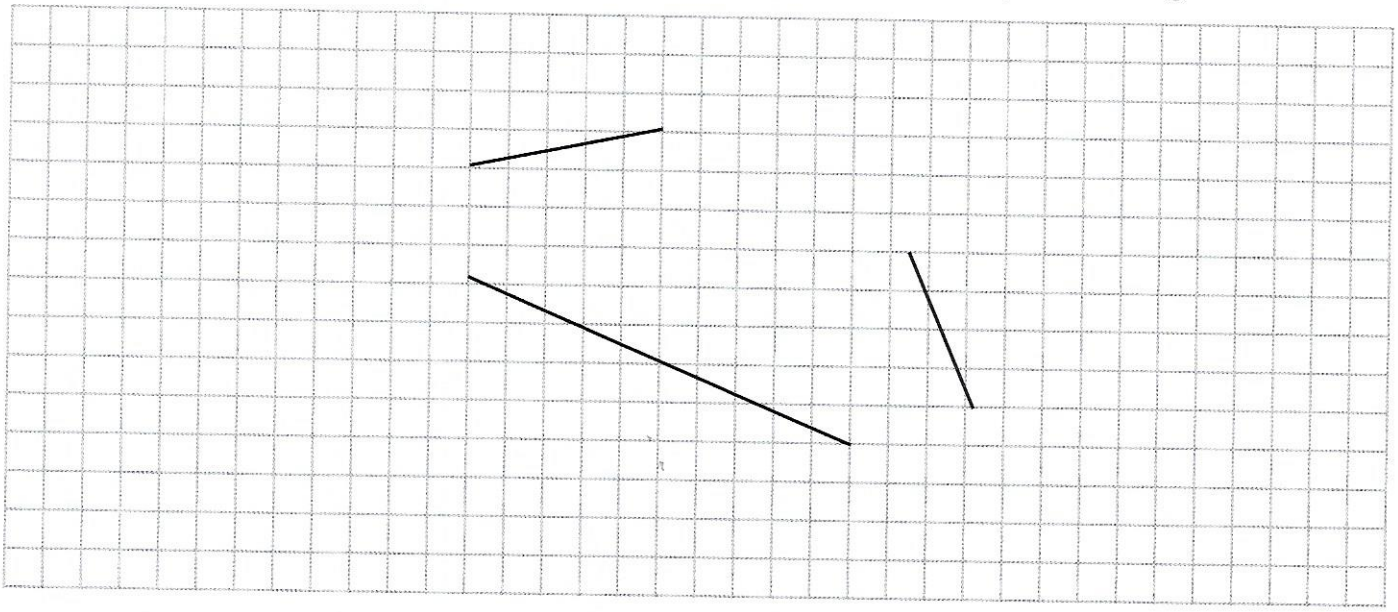

Termine de tracer ce triangle. Attention, c'est un triangle rectangle !

© MDI/SEJER, 2019. Reproduction autorisée pour une classe seulement.