107 Le rectangle (2)

.....	.....	.....	.....	.....

Compétence : Construire un rectangle en connaissant la longueur des côtés.

1 **Trace** un rectangle de 12 cm de longueur et 4 cm de largeur sur le quadrillage.

2

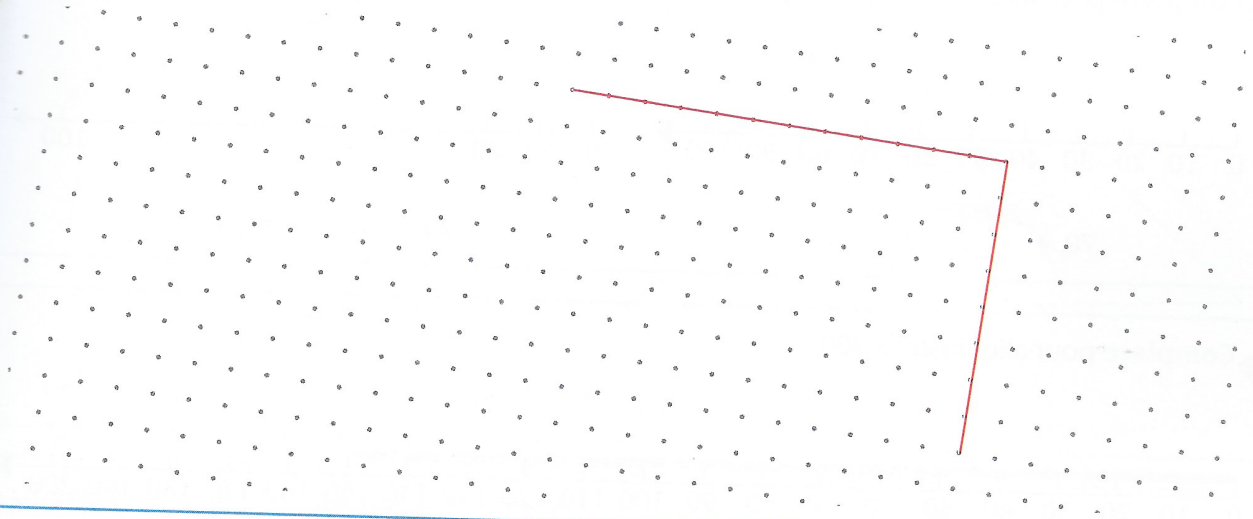

Continue à tracer le rectangle sur le papier pointé.

3

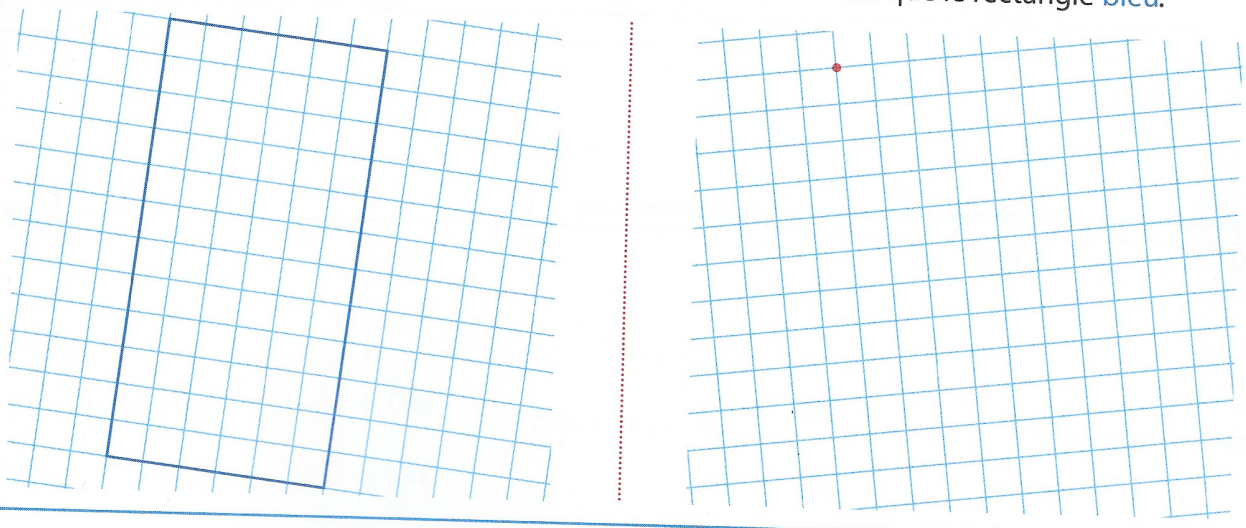

Dessine sur le quadrillage de droite un rectangle de même mesure que le rectangle bleu.

Calcul mental : Réciter la suite numérique dans l'ordre croissant entre 2 nombres donnés. *Ex. : Donner : 348 et 425 ; 397 et 439 ; etc.*
Les élèves récitent la suite des nombres dans l'ordre croissant entre les deux nombres.