© Hatier 2017 - Reproduction autorisée pour une classe seulement.

Compas et périmètres

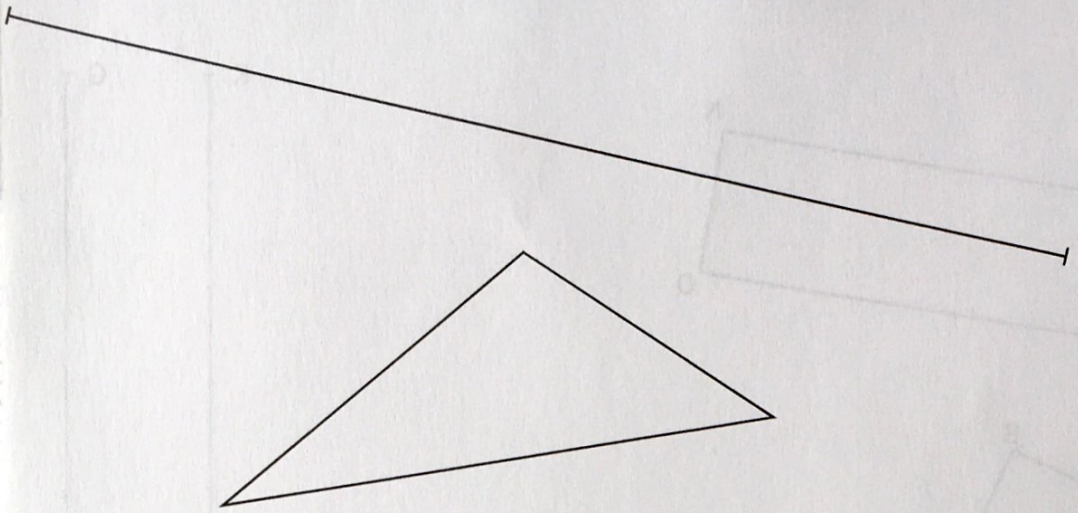

A À vue d'œil, sans mesurer, saurais-tu dire si le segment est plus long que le périmètre du triangle ?

Réponse : .....

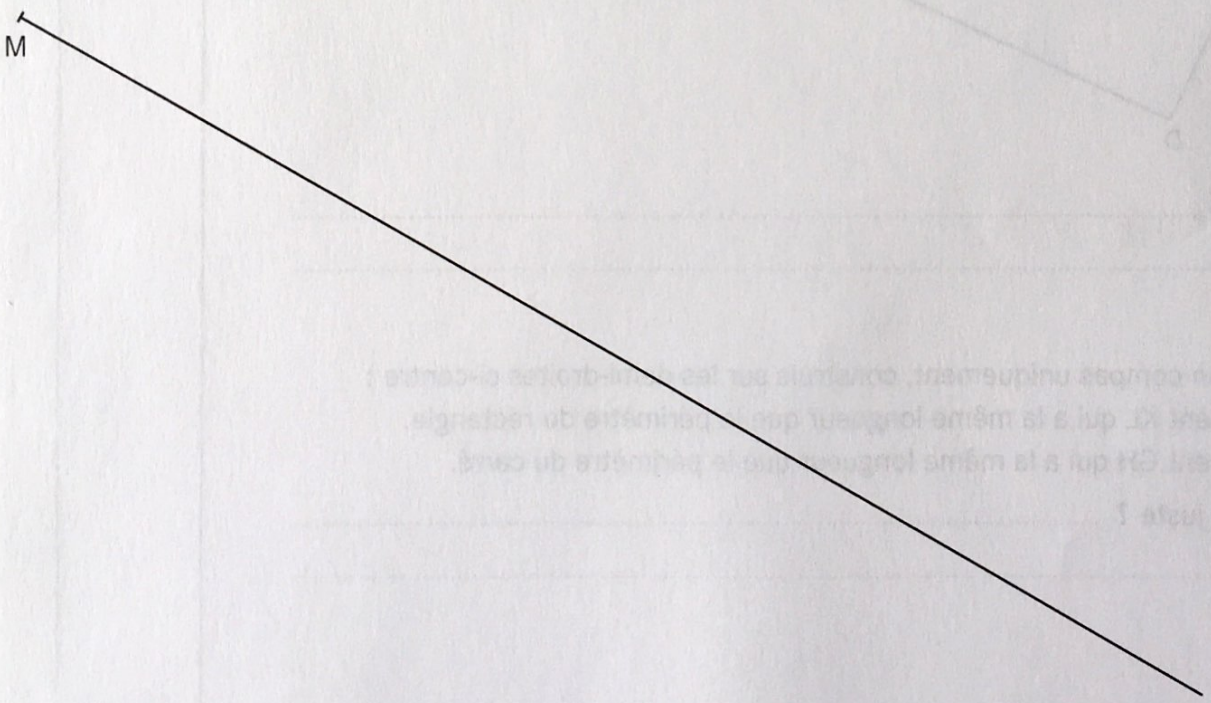

B Une demi-droite d'extrémité M est tracée ci-dessous. Tu pourras la prolonger si c'est nécessaire. En utilisant uniquement ton compas, construis sur cette demi-droite un segment d'extrémité M qui a même longueur que le périmètre du triangle ci-dessus.

Avais-tu vu juste ? .....

Scanné avec CamScanner

© Hatier 2017 - Reproduction autorisée pour une classe seulement.

Compas et périmètres

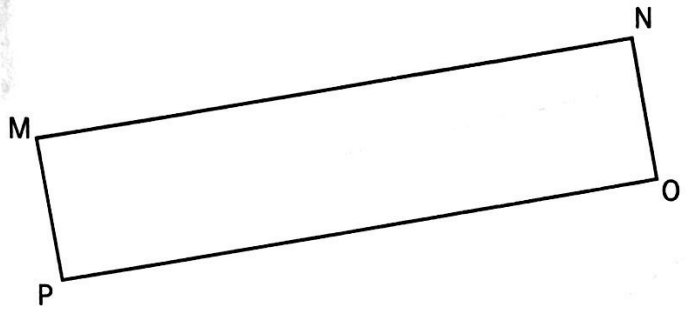

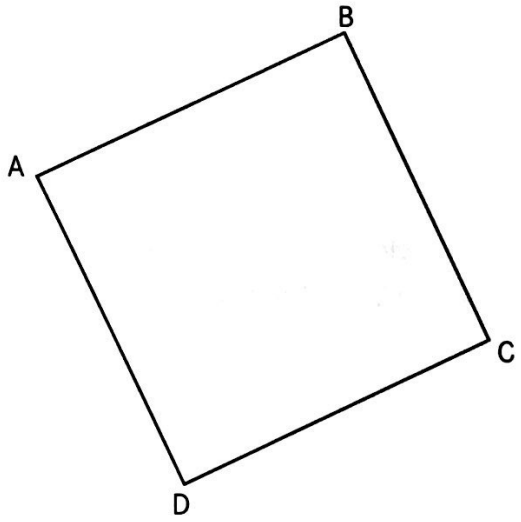

C À vue d'œil, sans mesurer, saurais-tu dire si c'est le rectangle ou le carré qui a le plus grand périmètre ?

Réponse : .....

.....

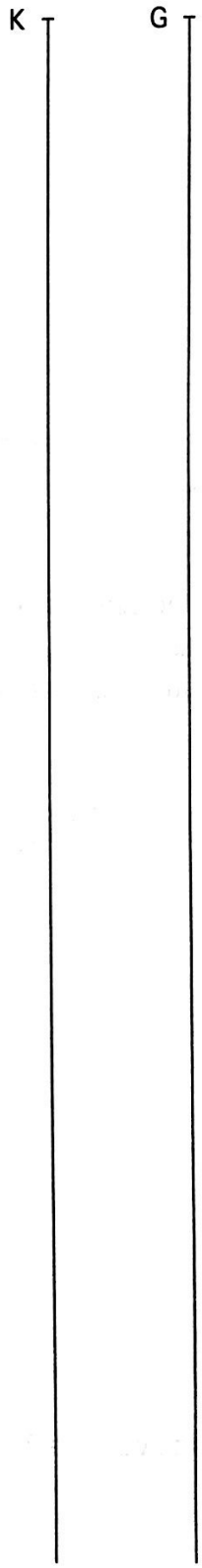

D Avec ton compas uniquement, construis sur les demi-droites ci-contre :

a. un segment KL qui a la même longueur que le périmètre du rectangle.

b. un segment GH qui a la même longueur que le périmètre du carré.

Avais-tu vu juste ? .....

.....

Scanné avec CamScanner