CE2

Nom : .....

Date : .....

- Savoir identifier et tracer des triangles. quelconques, et des triangles rectangles..

Les triangles rectangles

1

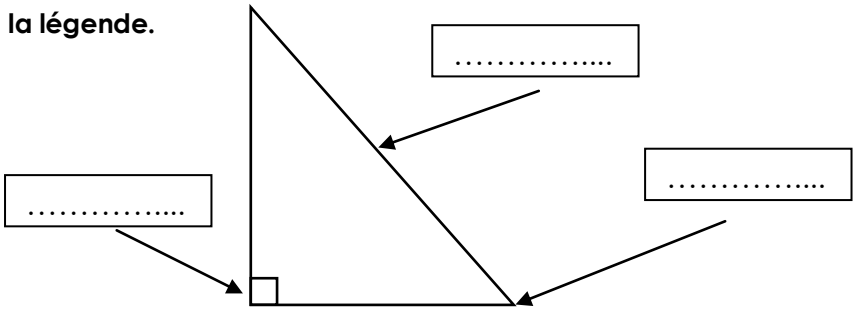

Complète la légende.

2

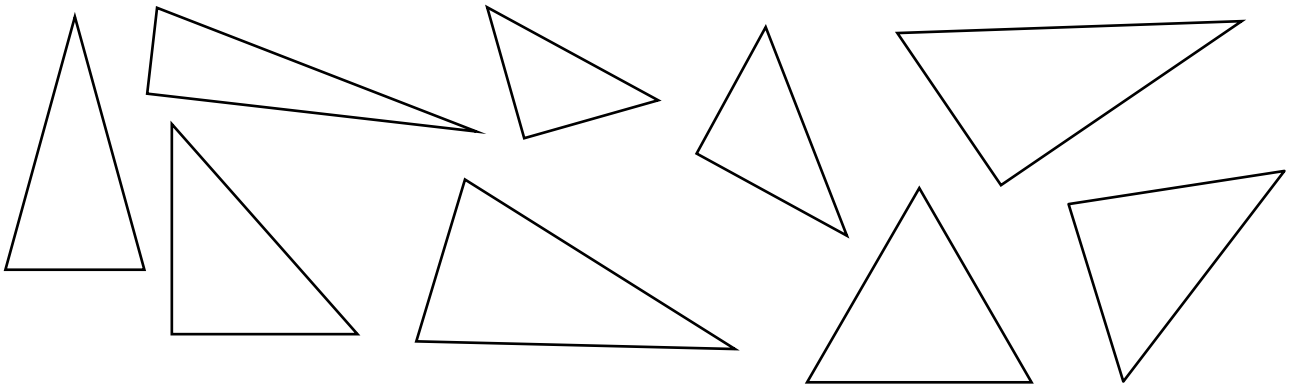

Marque les angles droits et colorie les triangles rectangles.

3

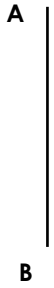

Continue le triangle ABC rectangle en A.

4 **Construction : Trace un triangle quelconque EFG rectangle en G avec GF= 8cm.**

CE2

Nom : .....

Date : .....

- Savoir identifier et tracer des triangles quelconques, et des triangles rectangles.

Corrigé

Les triangles rectangles

1

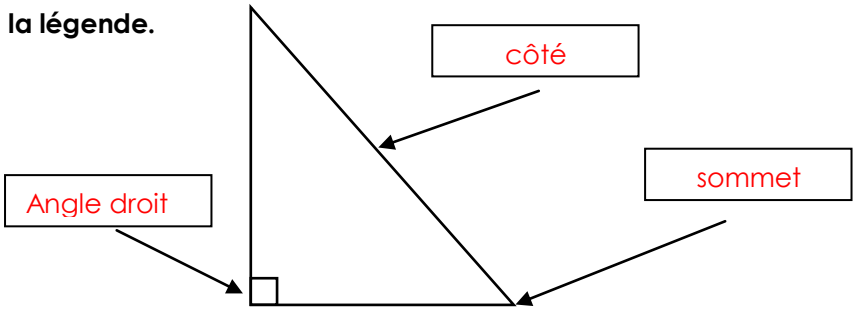

Complète la légende.

2

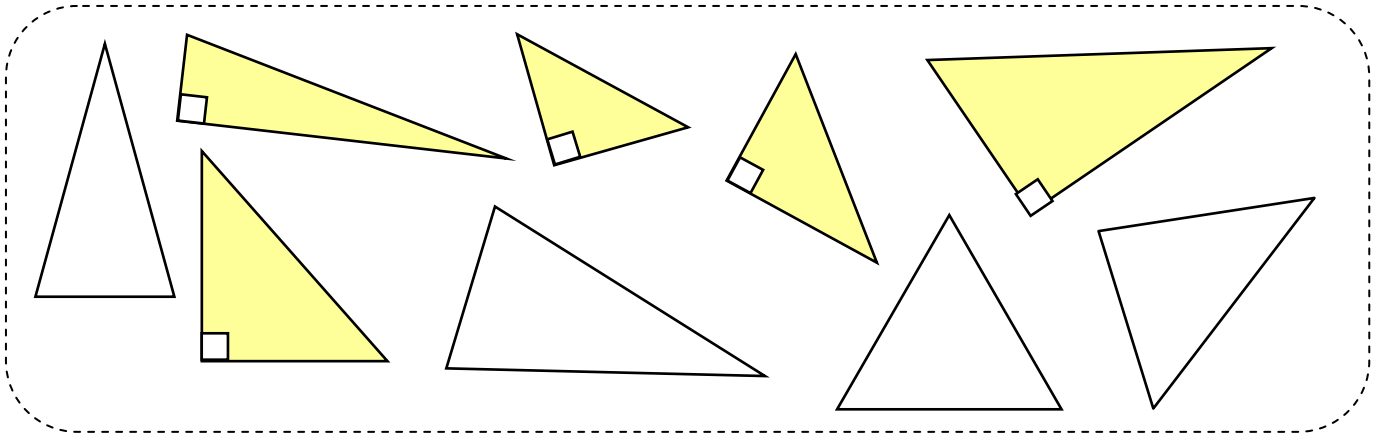

Marque les angles droits et colorie les triangles rectangles.

3

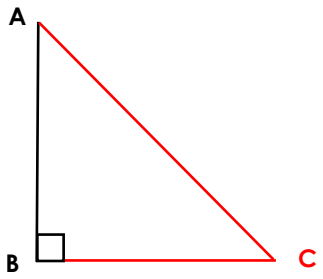

Continue le triangle ABC rectangle en B. Marque l'angle droit (là où tu as posé l'équerre).

4

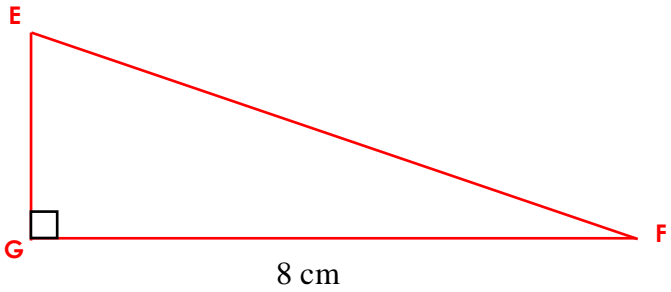

Construction : Trace un triangle quelconque EFG rectangle en G avec GF= 8cm.