JE M'ENTRAINE

Prénom .....

Date .....

IDENTIFIER DES POLYGONES

1 **Trace** un polygone et un non polygone.

Ma figure est un polygone car .....

.....

Ma figure n'est pas un polygone car .....

.....

2

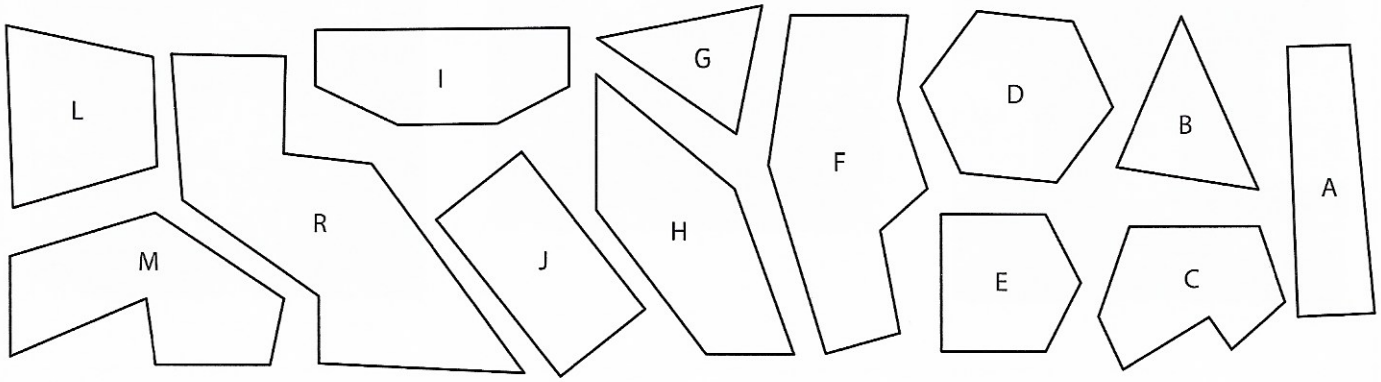

Colorie les polygones selon le code couleur.

bleu triangle — rouge quadrilatère — vert pentagone

violet hexagone — jaune autre

DÉCRIRE UN POLYGONE

3

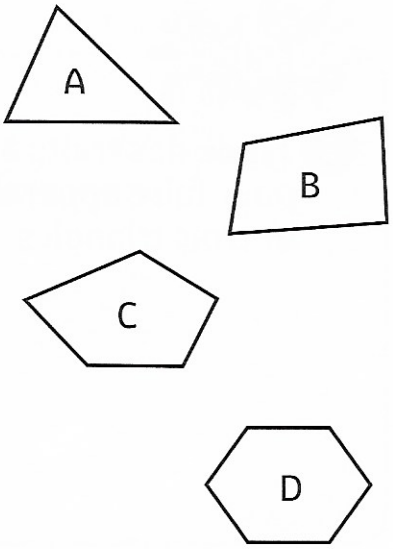

Complète le tableau.

Figures	Nombre de côtés	Nombre de sommets	Nom du polygone

© MDI/SEJER, 2019. Reproduction autorisée pour une classe seulement.

4 **Trace** quatre polygones en suivant les indications.

bleu triangle

vert quadrilatère

rouge pentagone

violet hexagone

LES MATHS DANS LA VIE

5

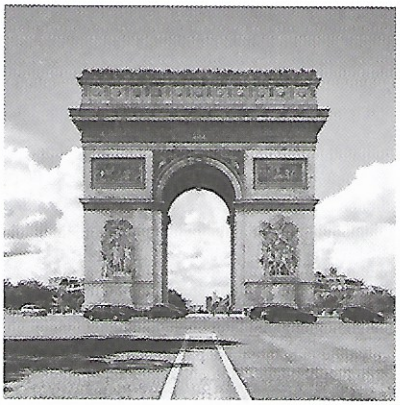

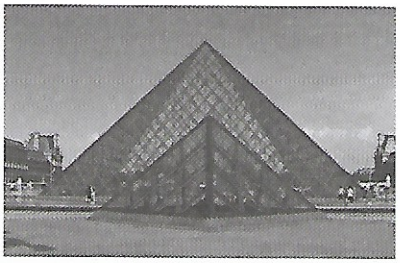

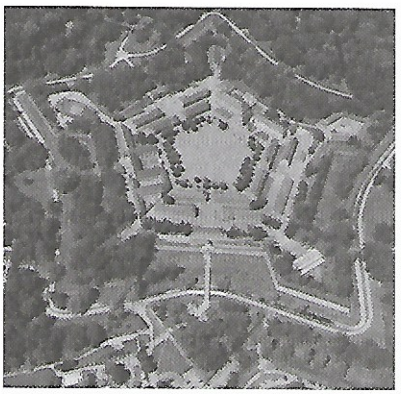

Observe ces trois photos. À quelles figures te font-elles penser ?

....

DÉFI

6

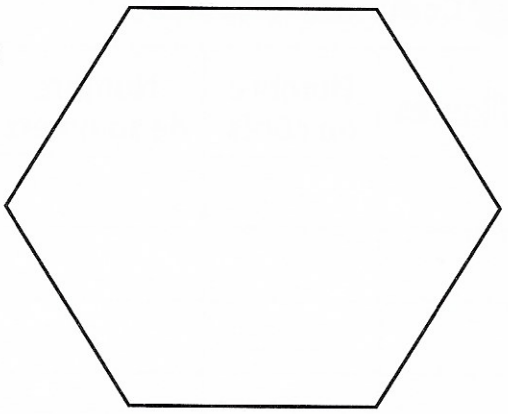

Trace des traits à la règle dans cet hexagone pour faire apparaitre un quadrilatère et trois triangles.

© MDI/SEJER, 2019. Reproduction autorisée pour une classe seulement.