JE M'ENTRAINE

Prénom .....

Date .....

IDENTIFIER DES TRIANGLES

①

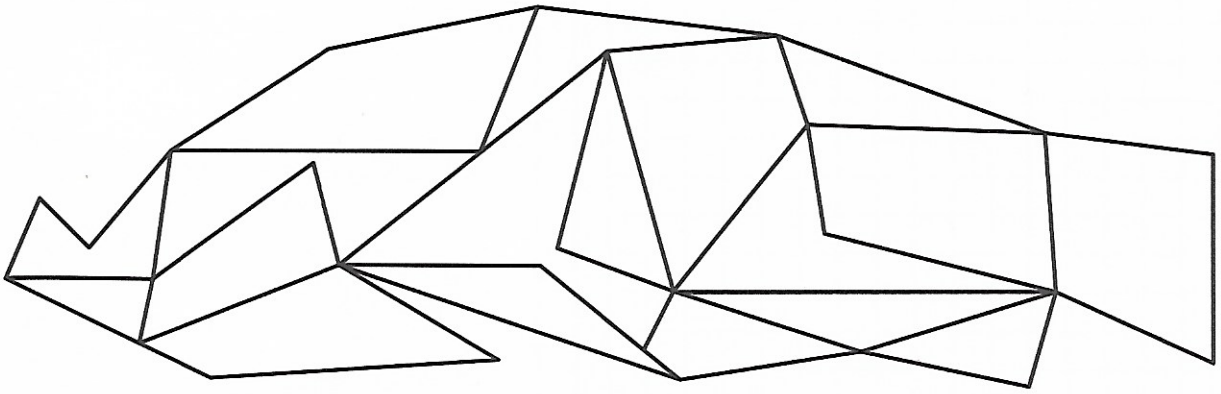

Colorie seulement les triangles.

②

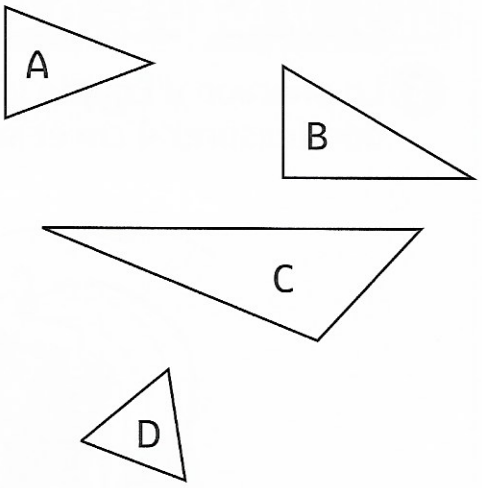

Écris le nom des triangles qui correspondent à la description.

Descriptions	Triangles
Je possède trois côtés égaux.	
Je suis un triangle rectangle.	
Mon côté le plus long mesure 5 cm.	
Je possède deux côtés égaux.	

TRACER DES TRIANGLES

③

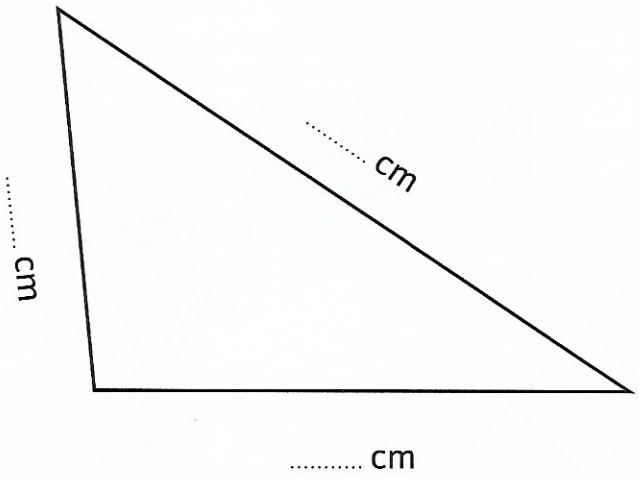

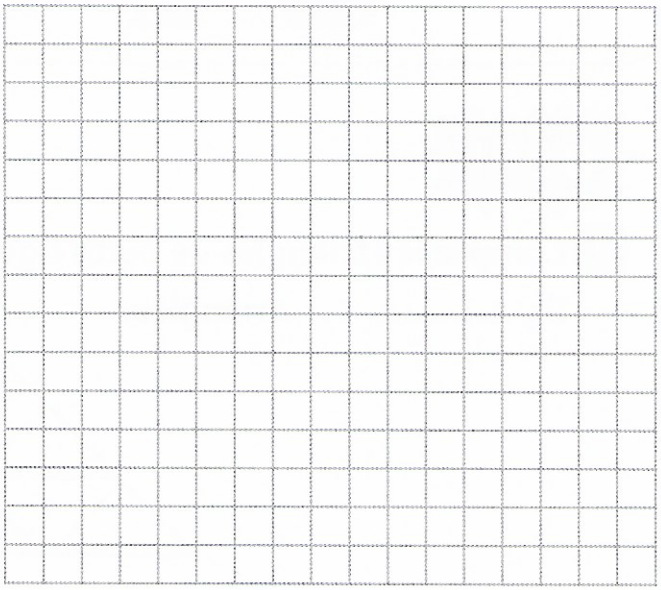

Mesure ce triangle et **reproduis**-le à côté.

© MDI/SEJER, 2019. Reproduction autorisée pour une classe seulement.

4 **Trace** un triangle rectangle ABC dont les côtés de l'angle mesurent 6 cm et 5 cm.

5 **Trace** un triangle rectangle DEF dont les côtés de l'angle mesurent 4 cm et 5 cm.

LES MATHS DANS LA VIE

6

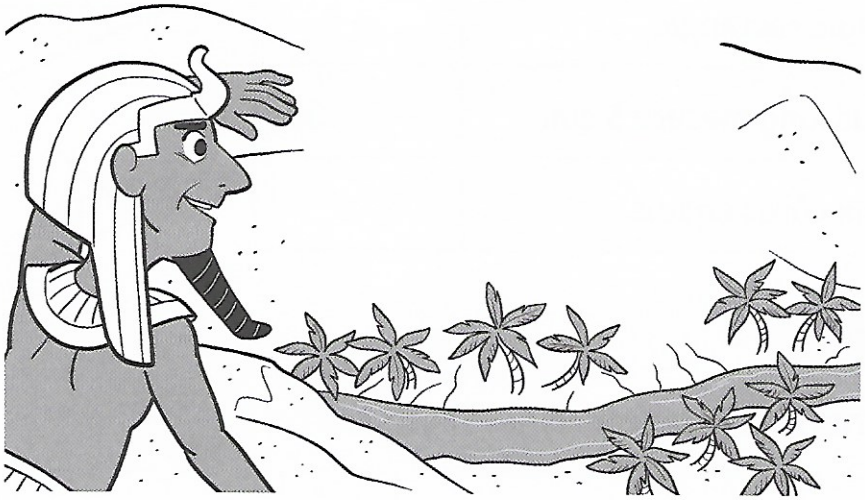

Le pharaon d'Égypte veut construire une pyramide très précise : sa base doit mesurer 4 cm et ses côtés 3 cm exactement ! **Dessine** cette pyramide.

DÉFI

7

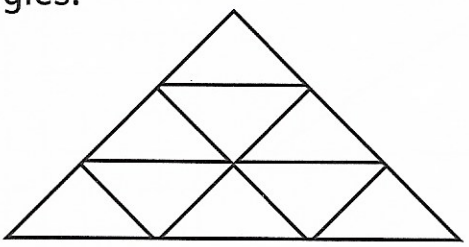

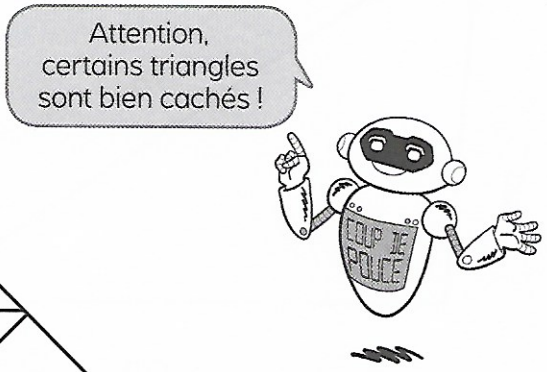

Compte les triangles de cette figure.

Il y a ..... triangles.

© MDI/SEJER, 2019. Reproduction autorisée pour une classe seulement.